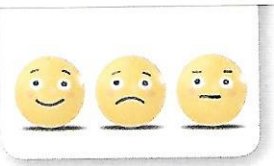

1 Ile razem zabawek ma każde dziecko? Zapisz wynik. Otocz pętlami w tym samym kolorze dzieci, które mają po tyle samo przedmiotów.

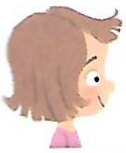

Ala

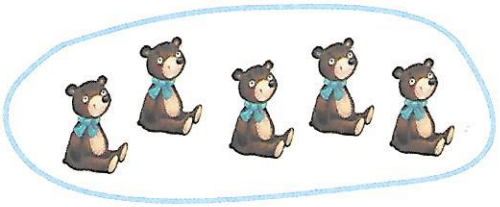

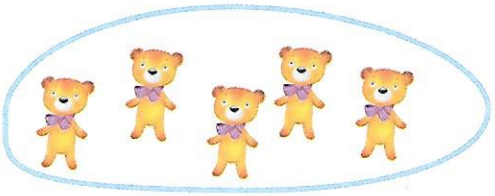

$5 + 5 = \square$

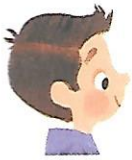

Franek

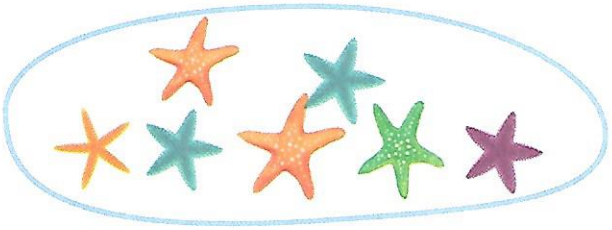

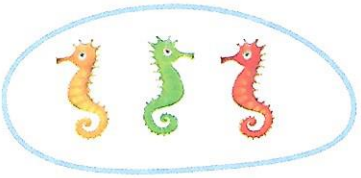

$7 + 3 = \square$

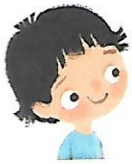

Adam

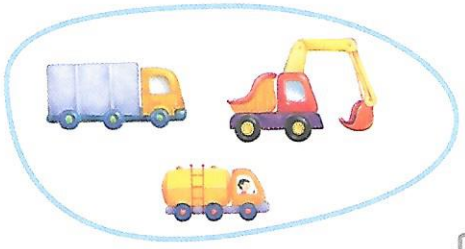

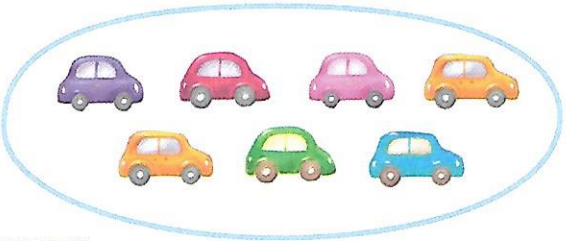

$3 + \square = 10$

Narysuj własną kolekcję i spróbuj zapisać działanie.

$\square + \square = \square$